Nom : _____ Date : _____

FICHE D'ACTIVITÉ 17.2

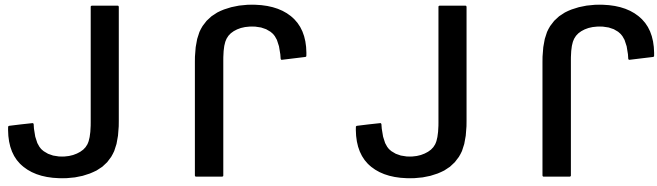

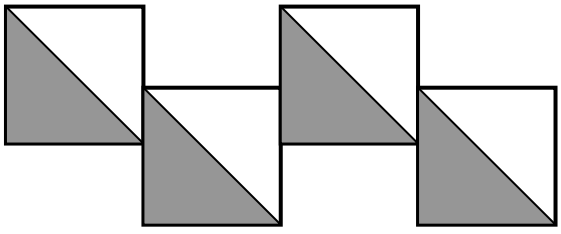

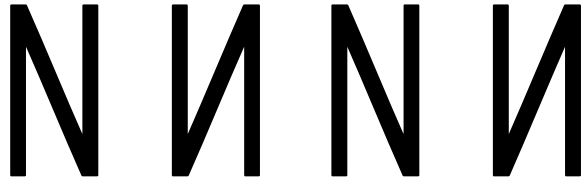

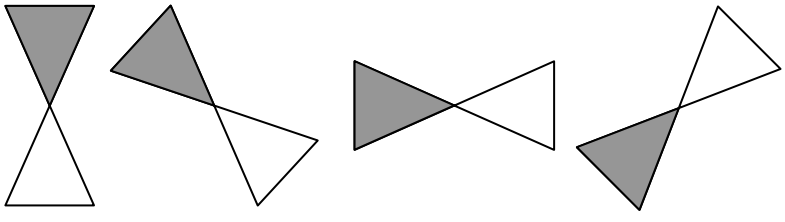

Prolonge chaque suite en dessinant les trois prochaines figures.

Nomme la transformation effectuée dans chaque suite.

Publiée par Pearson Education Canada, 2010. © Département de l'éducation et de la formation, Australie-Occidentale, 2009. Droits de reproduction réservés aux écoles ayant fait l'achat du matériel.